Fiche 2

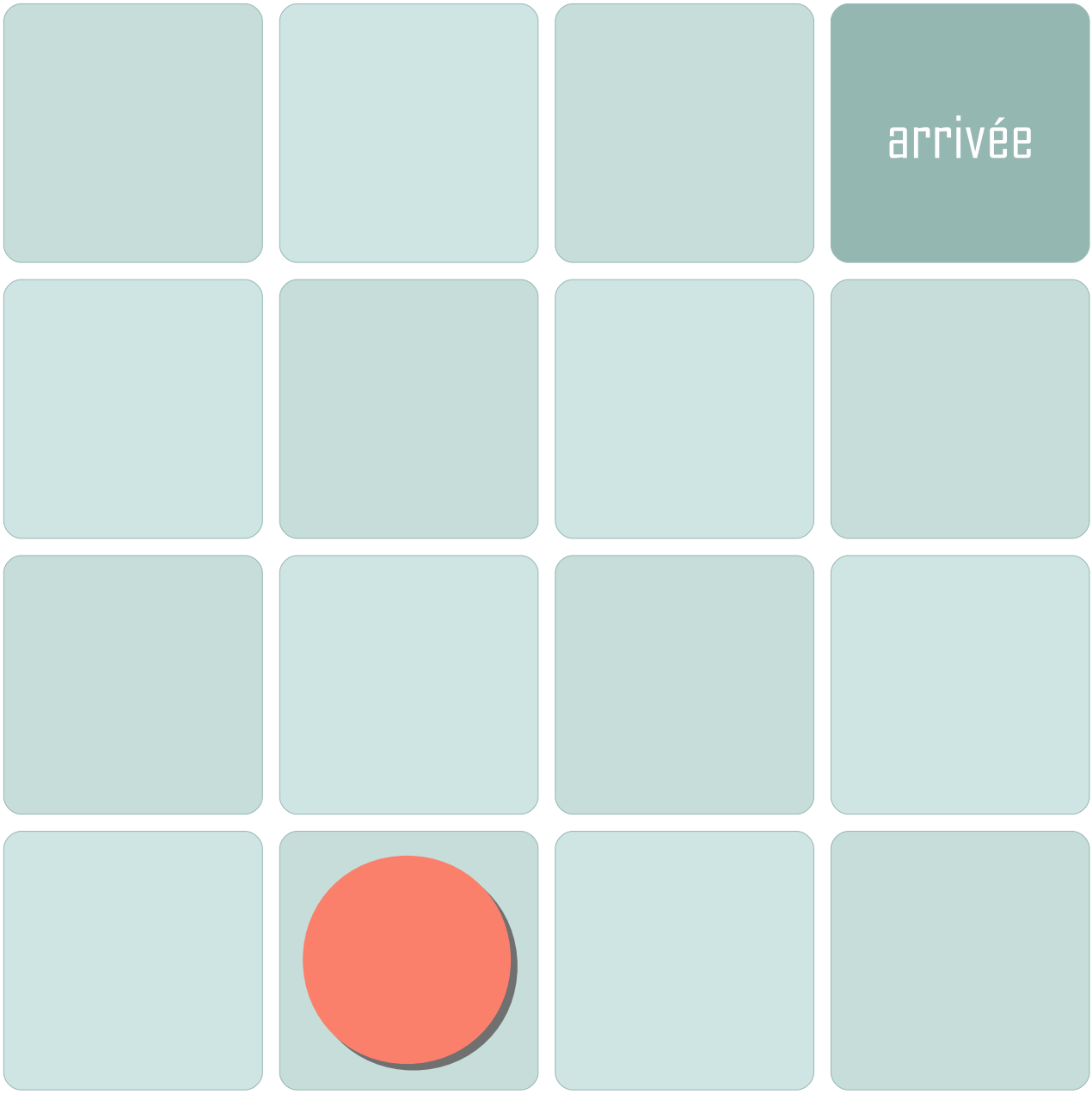

Donne des instructions pour déplacer le pion sur la case foncée. Il ne peut se déplacer que verticalement ou horizontalement.

Fiche 4

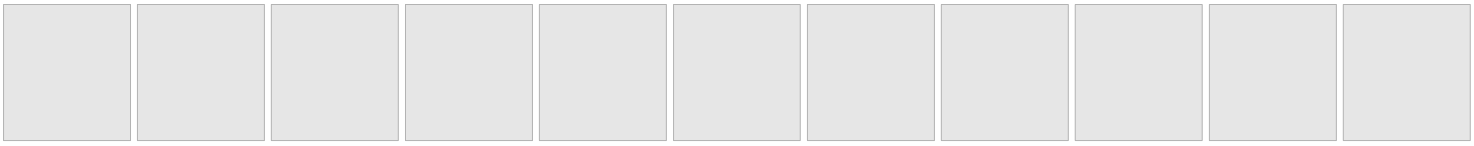

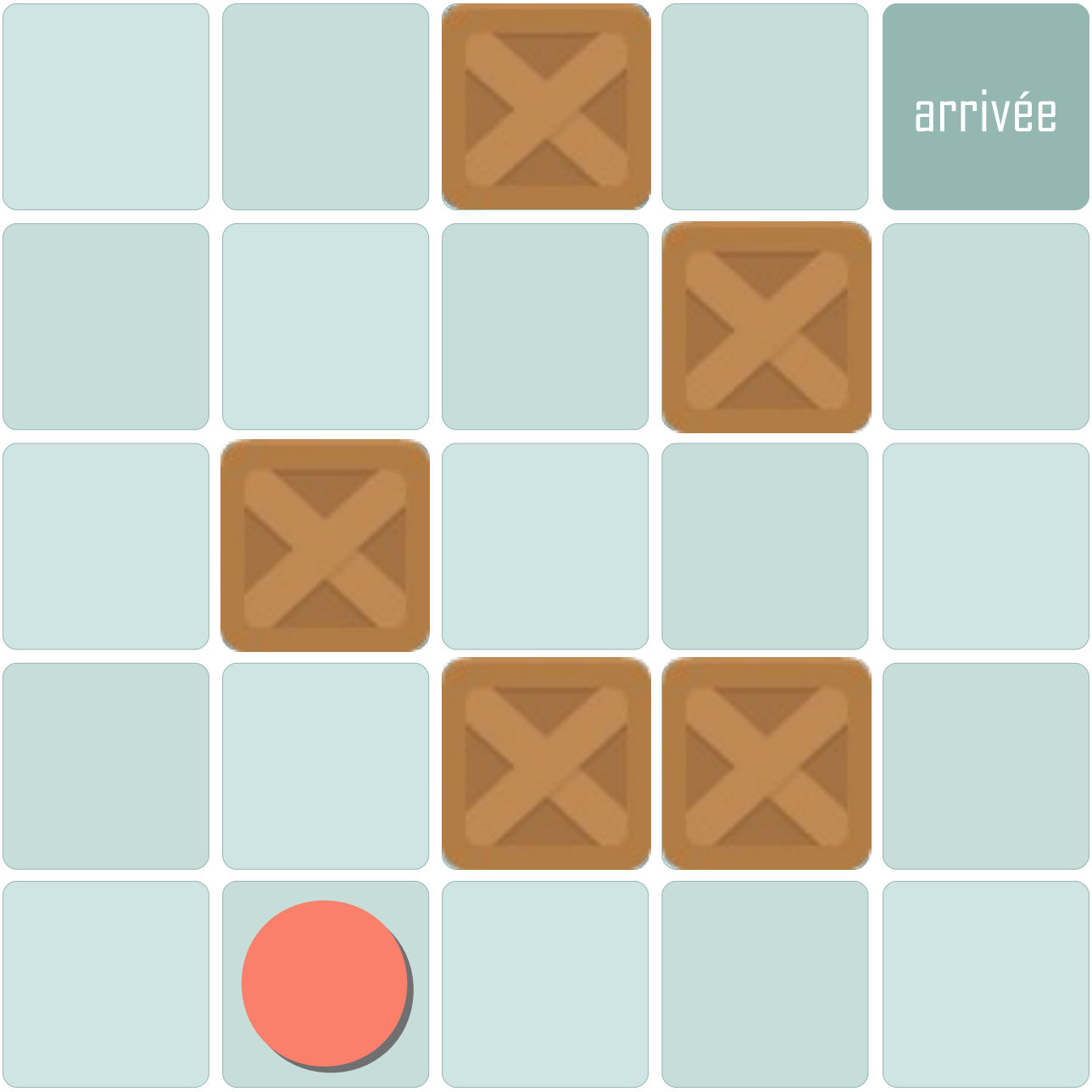

Ecris dans les cases ci-dessous les instructions pour déplacer le pion sur la case foncée le plus vite possible, Il ne peut se déplacer que verticalement ou horizontalement. Attention, il faut éviter les obstacles.

Fiche 4

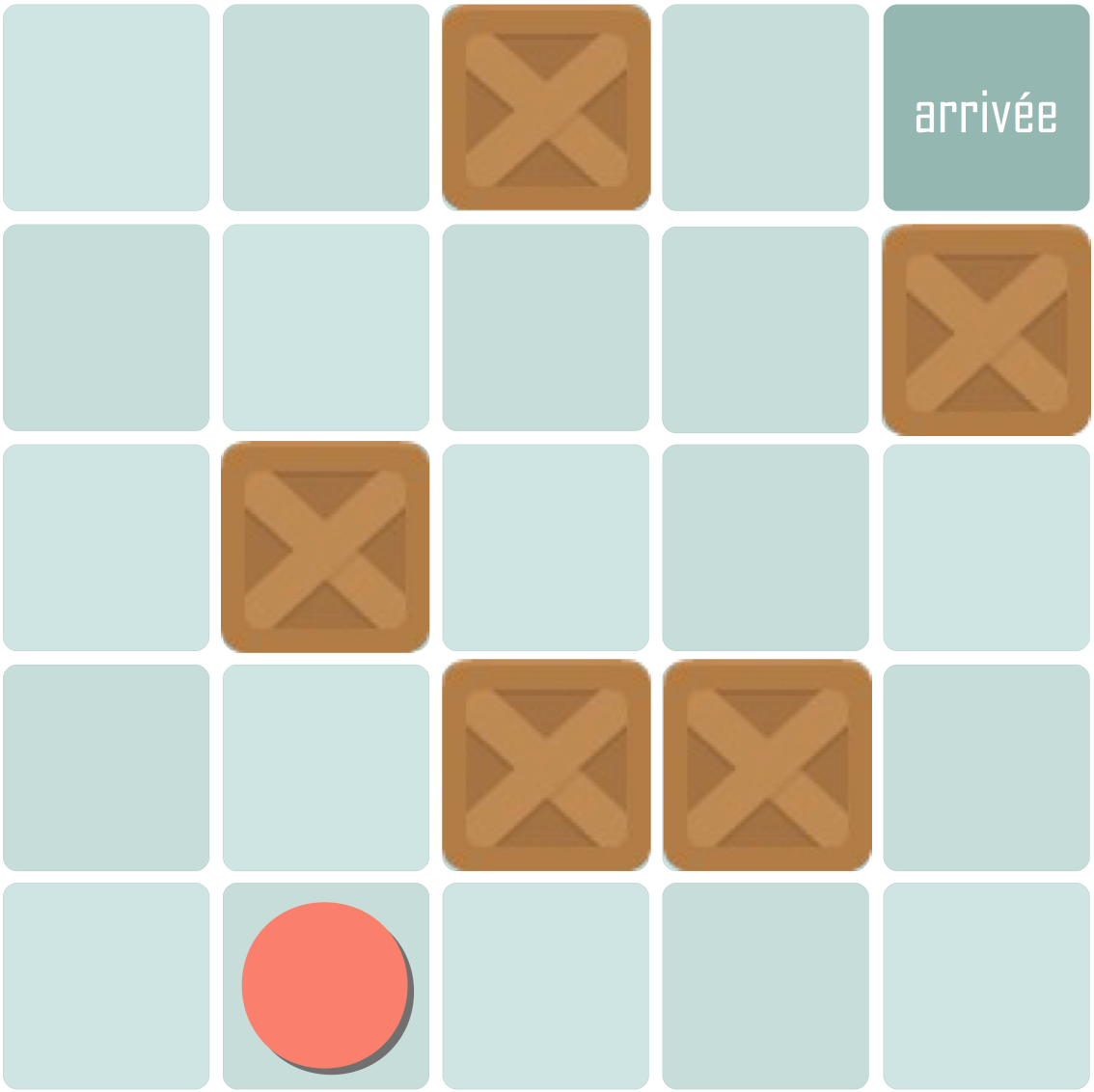

Ecris dans les cases ci-dessous les instructions pour déplacer le pion sur la case foncée le plus vite possible. Il ne peut se déplacer que verticalement ou horizontalement. Attention, il faut éviter les obstacles.

Fiche 3

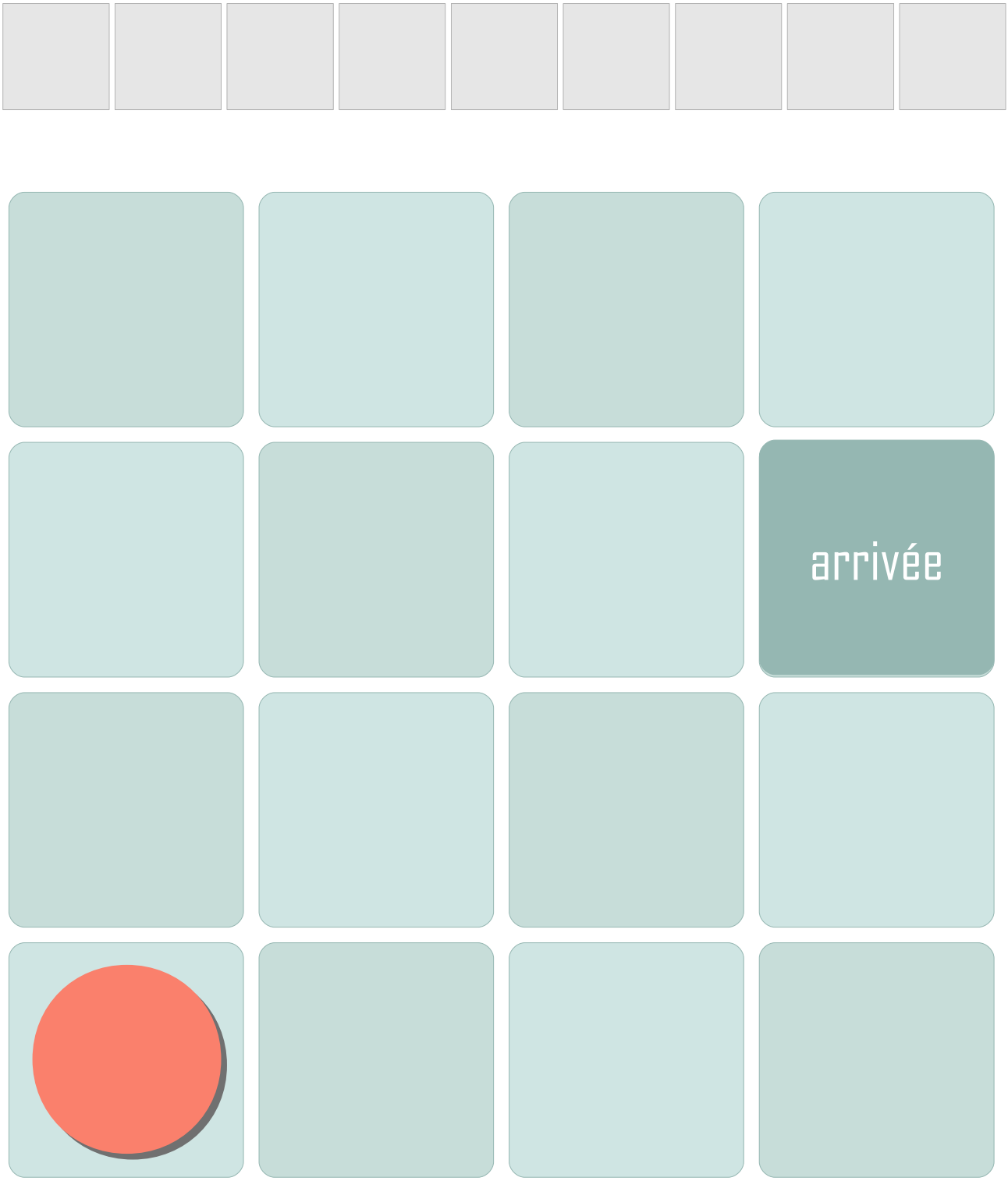

Donne des instructions pour déplacer le pion sur la case foncée le plus vite possible, Il ne peut se déplacer que verticalement ou horizontalement.

Fiche 5

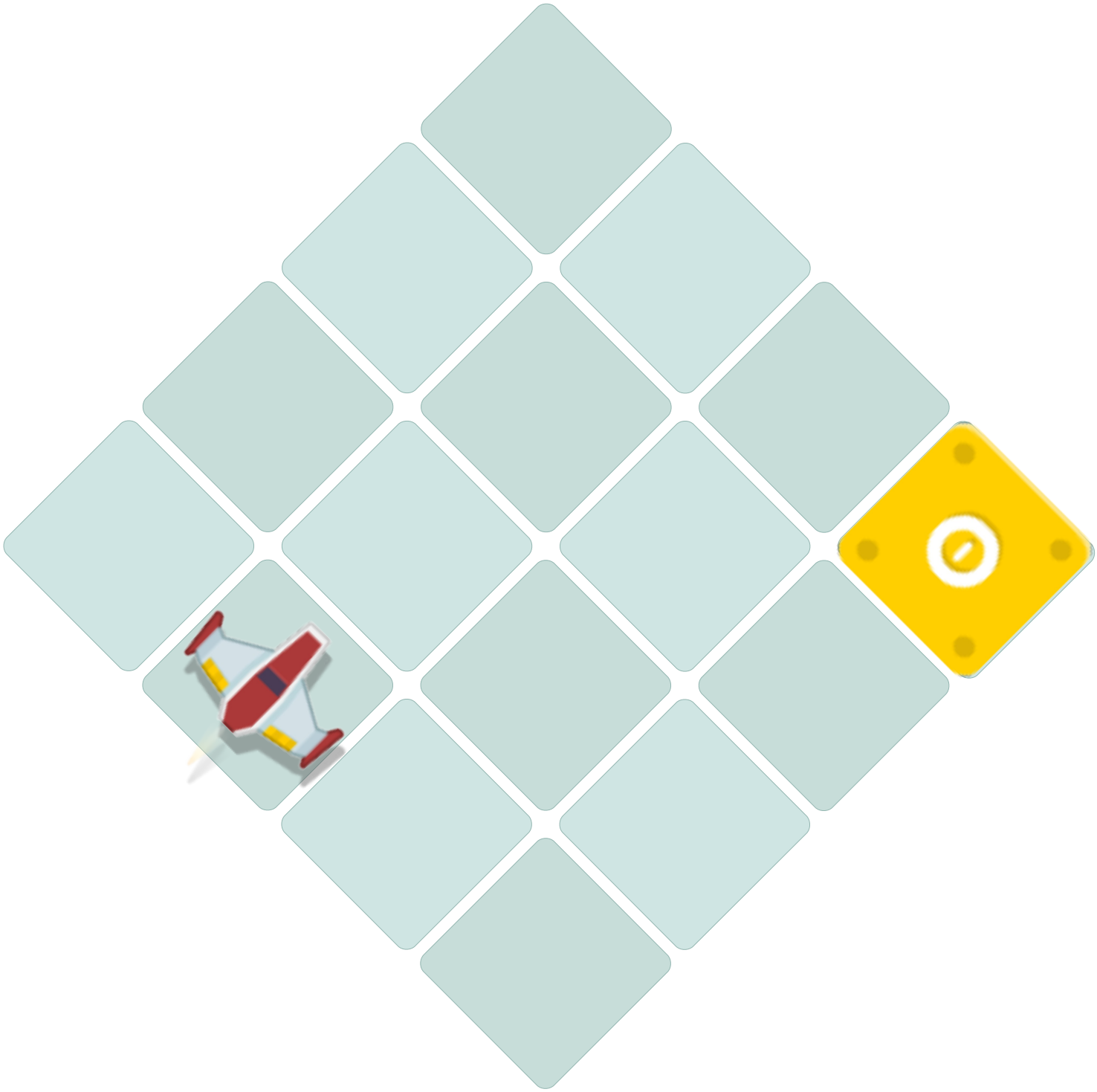

La batterie de ce robot volant est faible, écris dans le tableau ci-dessous des instructions pour qu'il aille sur sa base de d'atterrissage le plus vite possible. Attention, ce robot a un sens, tu dois en tenir compte dans tes instructions. Il peut seulement se déplacer en avant, en arrière ou tourner sur lui-même.

Fiche 6

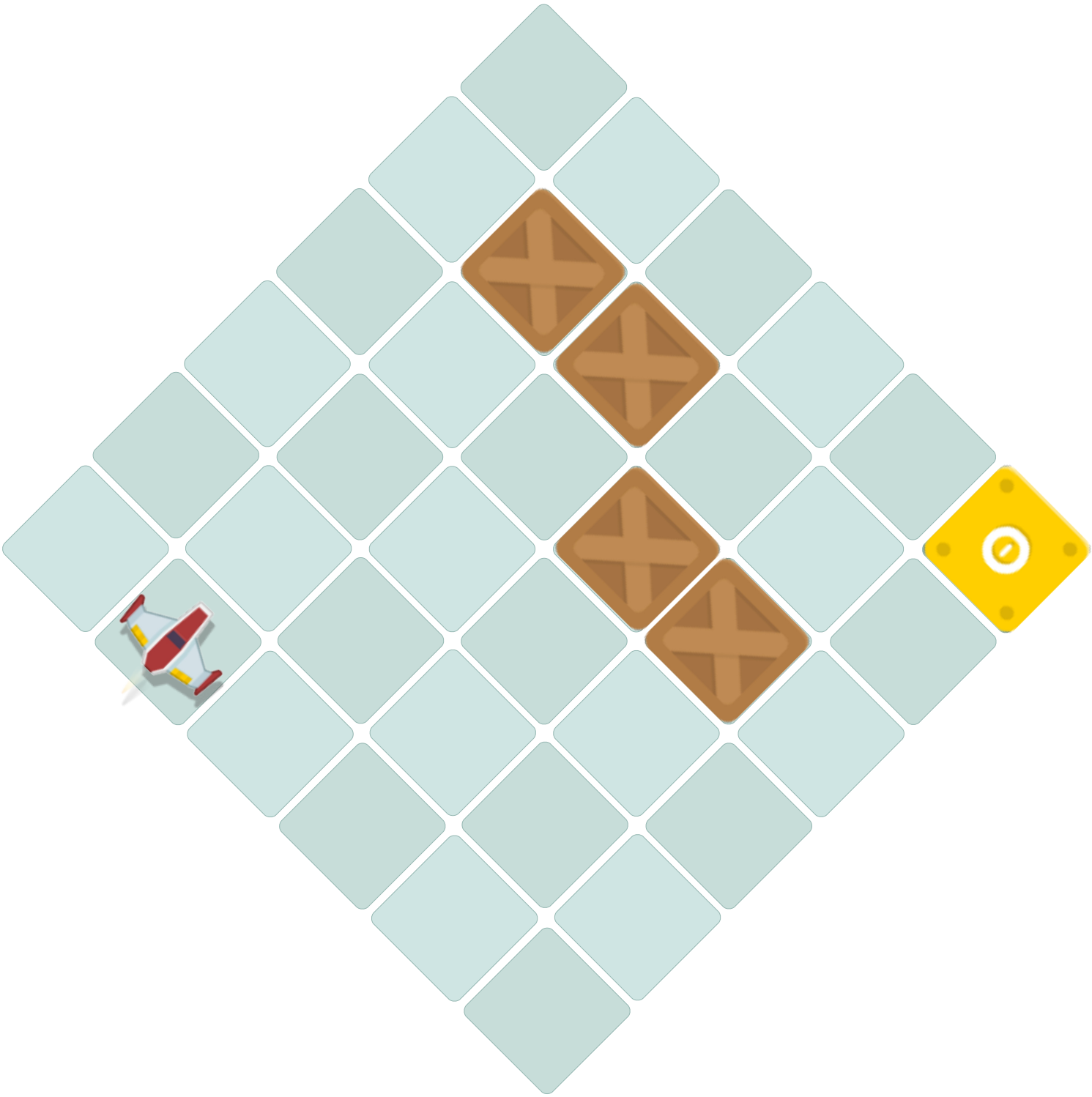

La batterie de ce robot volant est faible, écris dans le tableau ci-dessous des instructions pour qu'il aille sur sa base de d'atterrissage le plus vite possible. Attention, ce robot a un sens, tu dois en tenir compte dans tes instructions. Il peut seulement se déplacer en avant, en arrière ou tourner sur lui-même.

Fiche 7

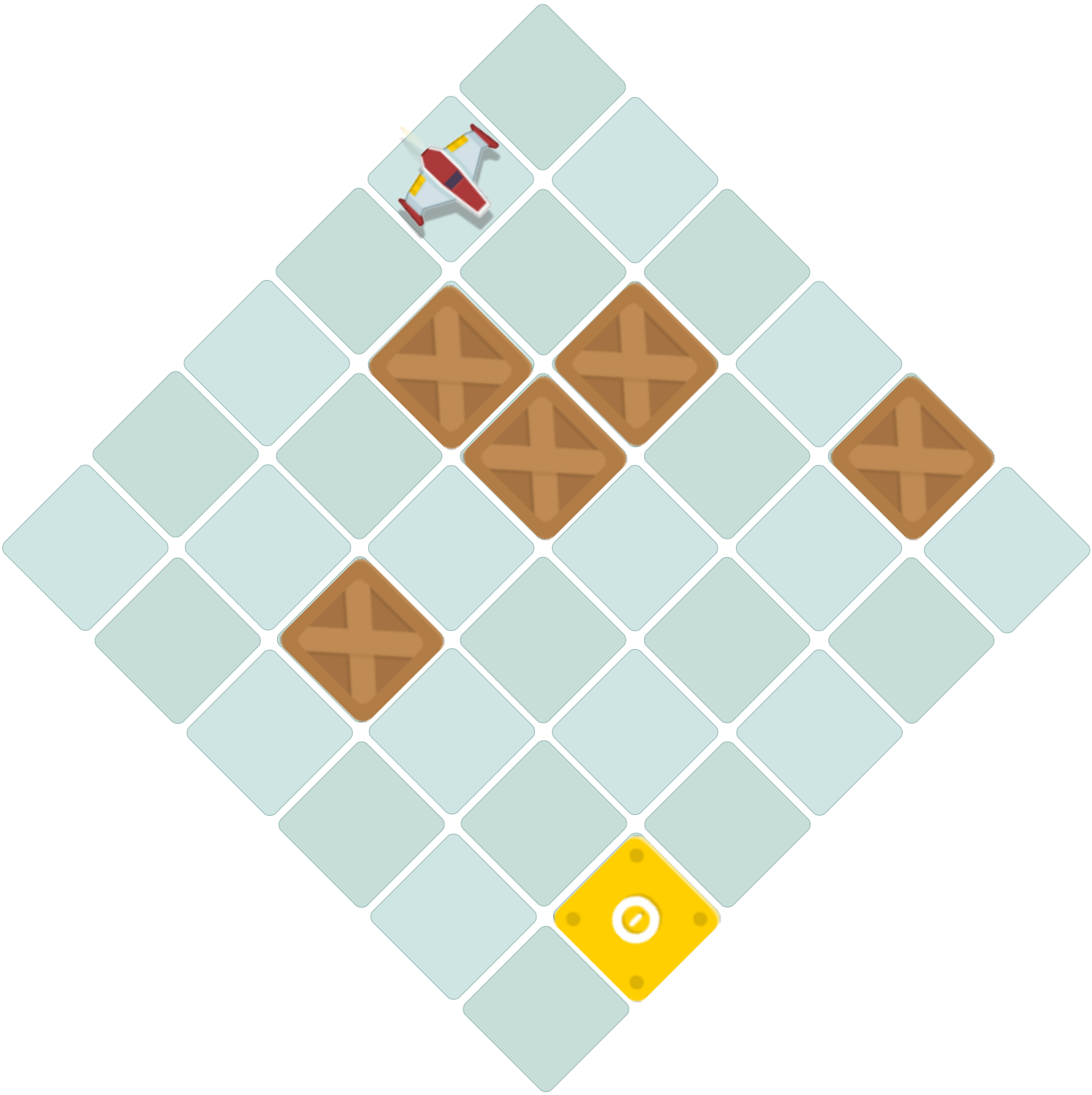

La batterie de ce robot volant est faible, écris dans le tableau ci-dessous des instructions pour qu'il aille sur sa base de d'atterrissage le plus vite possible. Attention, ce robot a un sens, tu dois en tenir compte dans tes instructions. Il peut seulement se déplacer en avant, en arrière ou tourner sur lui-même.

Fiche 9

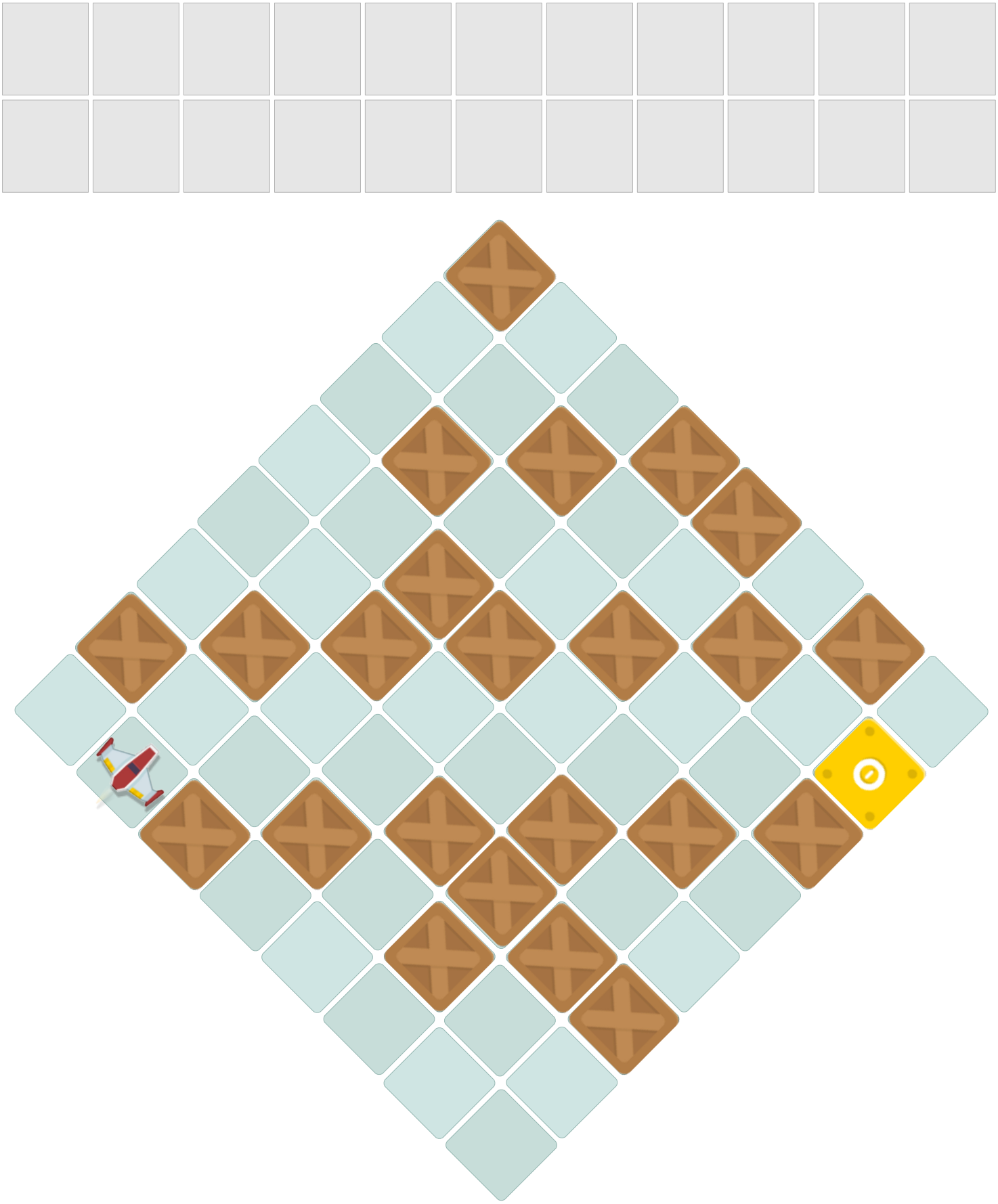

La batterie du robot est faible, écris dans le tableau ci-dessous des instructions pour qu'il aille sur sa base de rechargement le plus vite possible.

Fiche 10

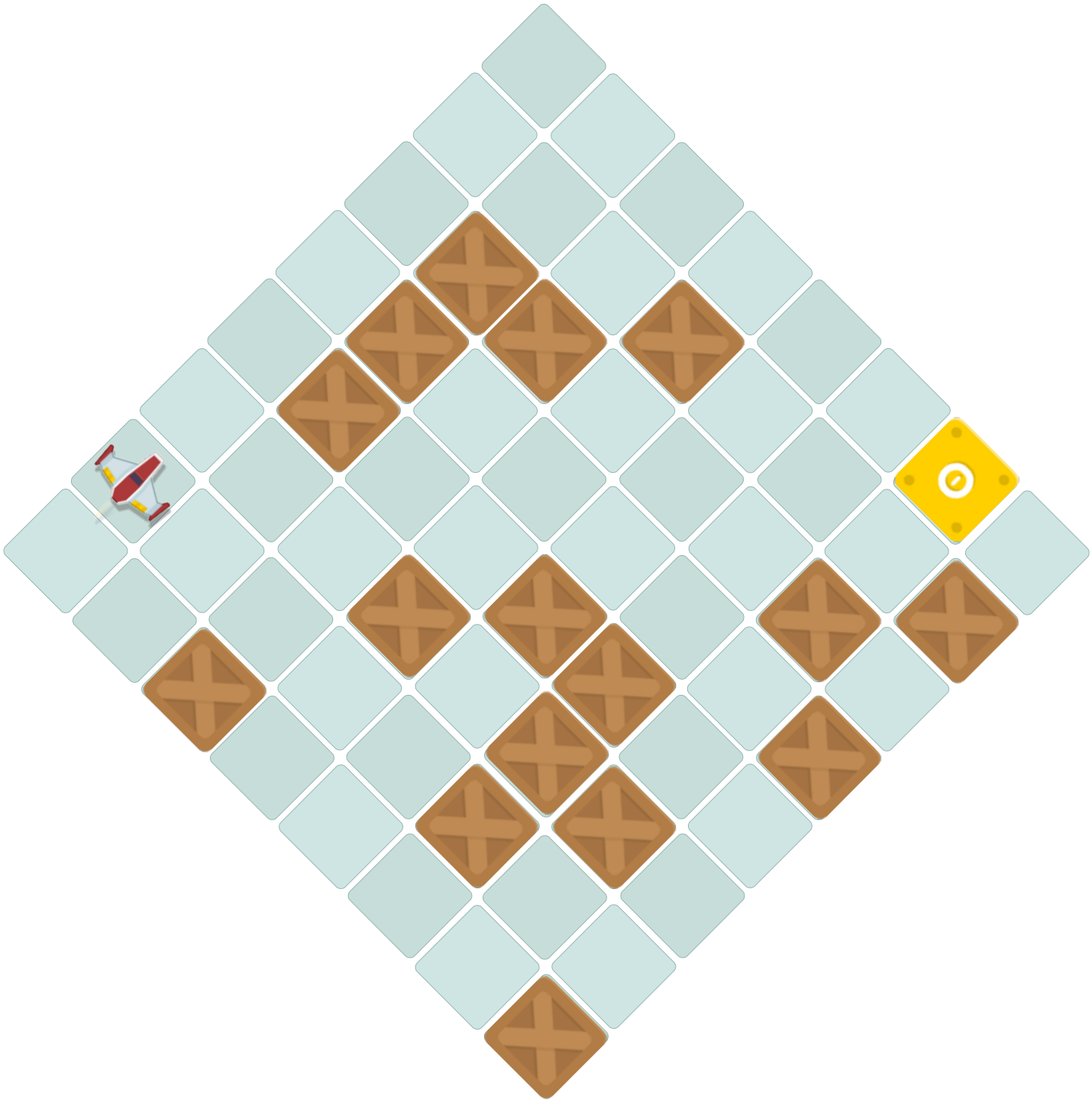

La batterie du robot est faible, écris dans le tableau ci-dessous le moins d'instructions possible pour qu'il aille sur sa base de rechargement. Attention, tu ne peux pas donner plus d'instructions qu'il n'y a de cases dans le tableau !

Fiche 11

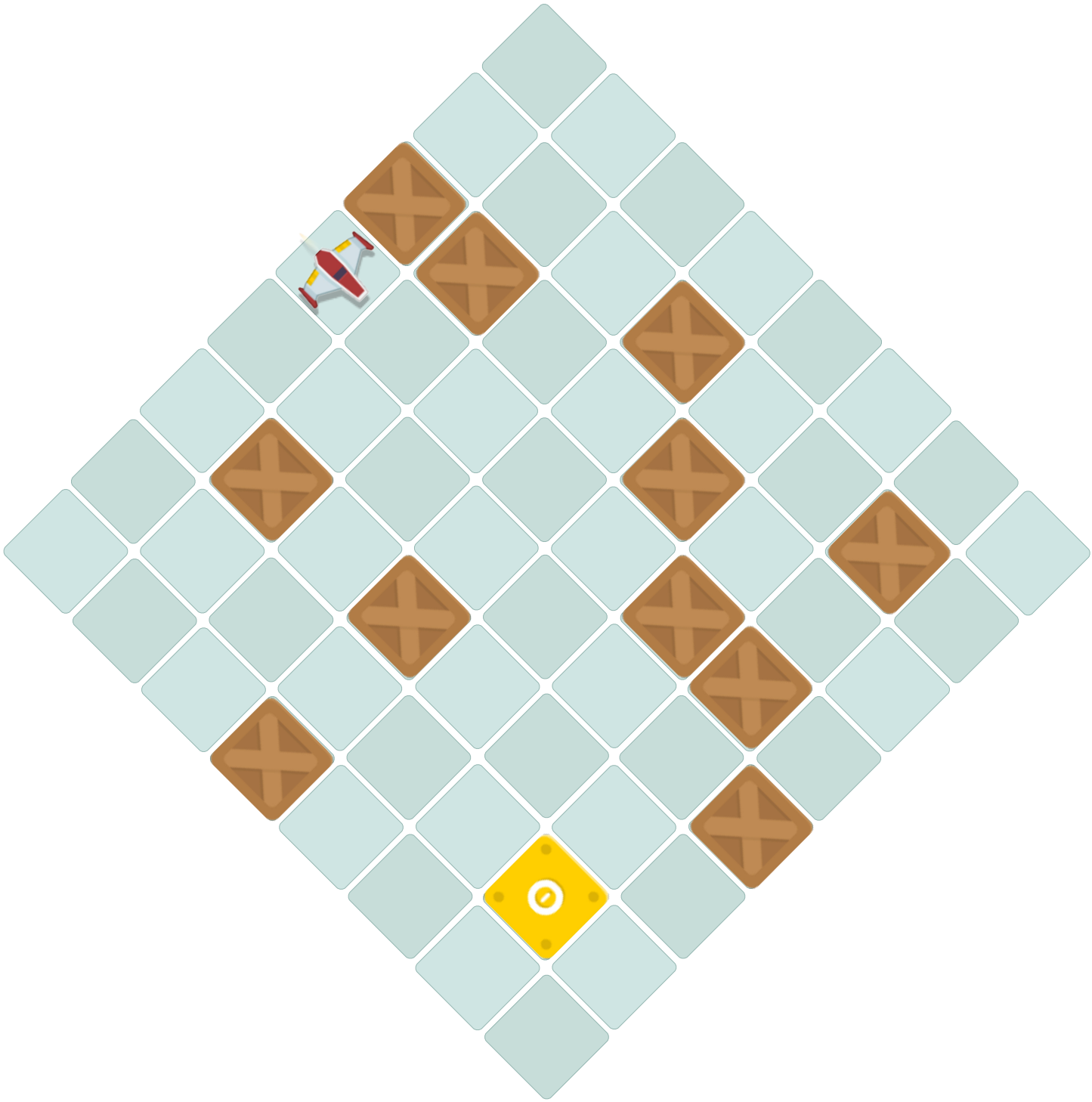

La batterie du robot est faible, écris dans le tableau ci-dessous le moins d'instructions possible pour qu'il aille sur sa base de rechargement. Attention, tu ne peux pas donner plus d'instructions qu'il n'y a de cases dans le tableau !

Fiche 12

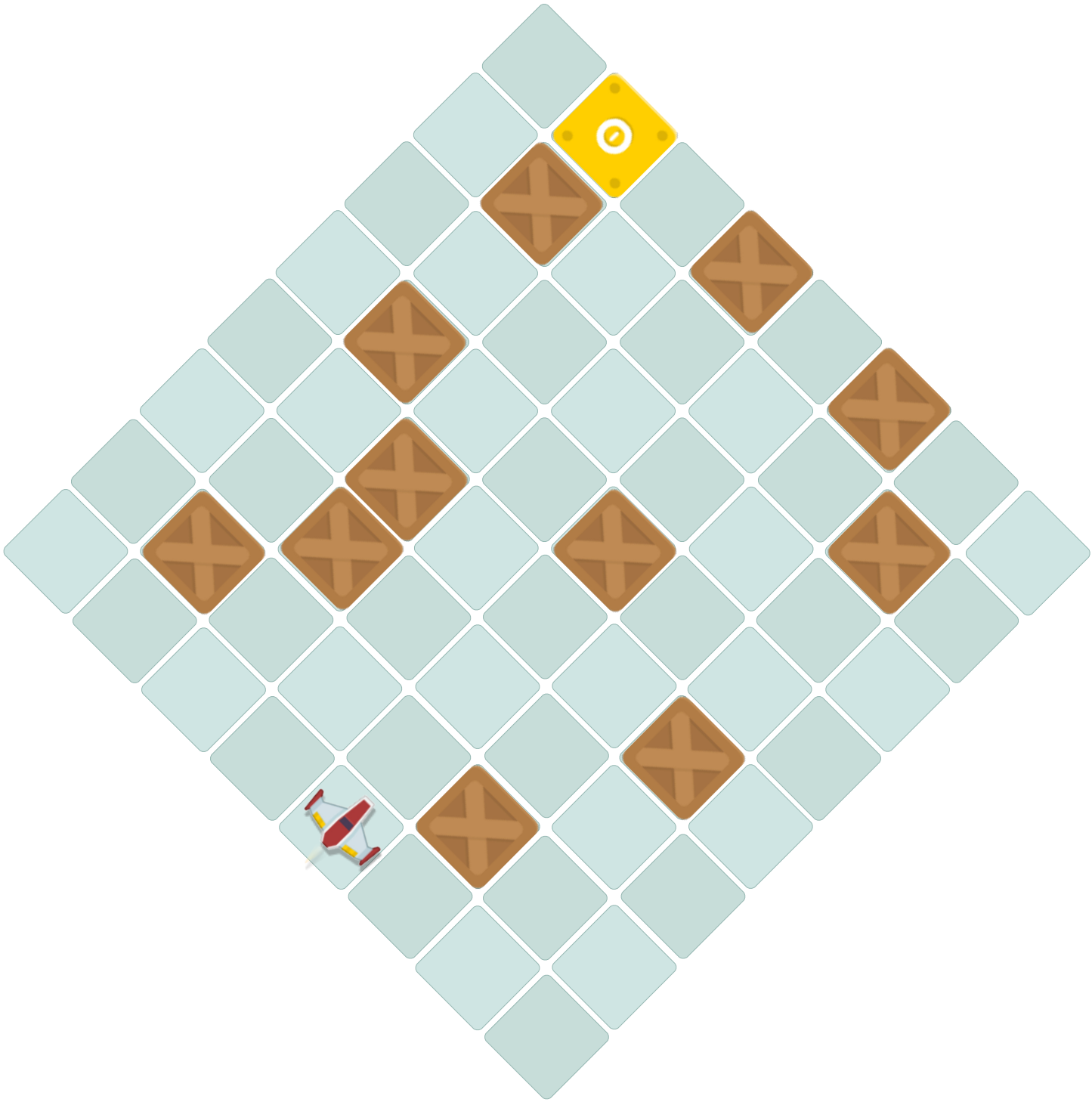

La batterie du robot est faible, écris dans le tableau ci-dessous le moins d'instructions possible pour qu'il aille sur sa base de rechargement. Attention, tu ne peux pas donner plus d'instructions qu'il n'y a de cases dans le tableau !